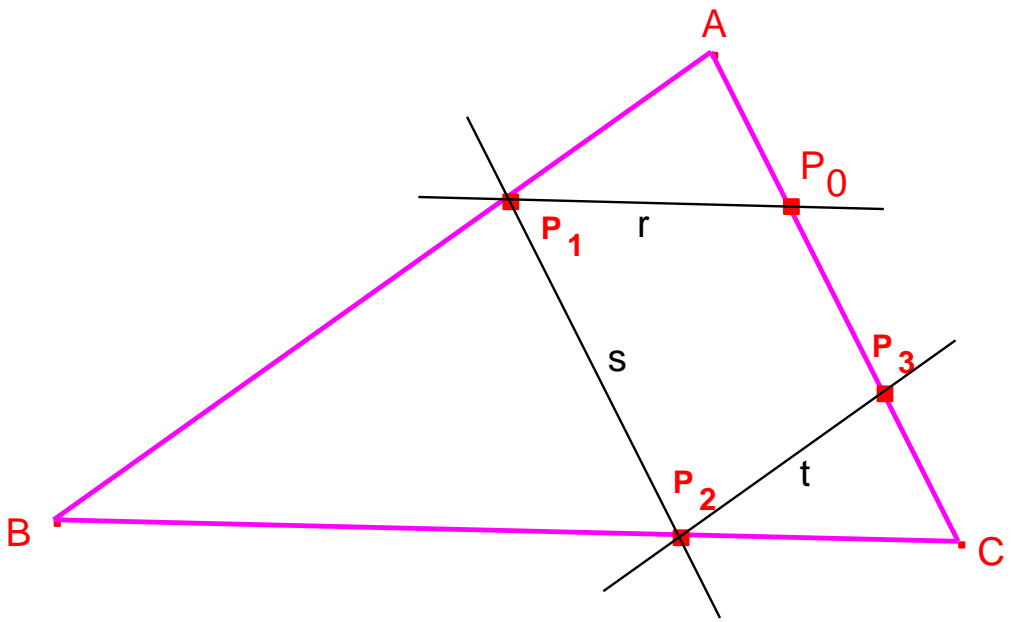

Sea ABC un triángulo. Sea $\mathbf{P_0}$ un punto en el lado AC.
Se traza una paralela, r, por P_0 al lado BC. Sea $\mathbf{P_1}$ el punto de corte.
Se traza otra paralela, s, por P_1 al lado AC. Sea $\mathbf{P_2}$ el punto de corte.
Se traza otra paralela, t, por P_2 al lado AB. Sea $\mathbf{P_3}$ el punto de corte.

¿Cuál es la relación entre $\mathbf{P_0}$ y $\mathbf{P_3}$?

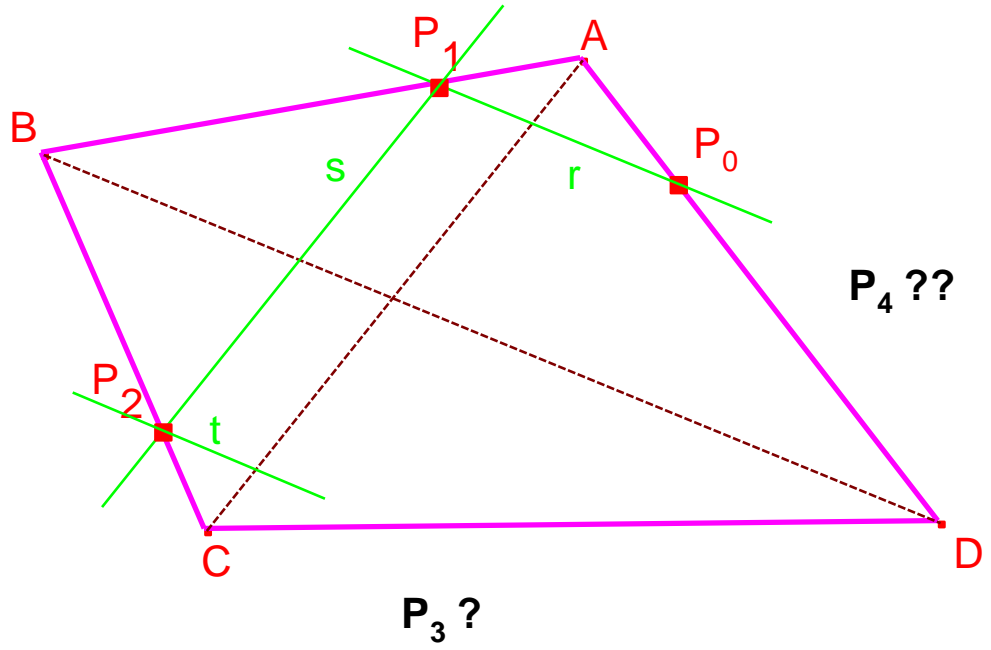

Sea ABCD cuadrilátero. Sea $\mathbf{P_0}$ un punto en el lado AD.
Se traza una paralela, r, por P_0 a la diagonal BD. Sea $\mathbf{P_1}$ el punto de corte.
Se traza otra paralela, s, por P_1 a la diagonal AC. Sea $\mathbf{P_2}$ el punto de corte.
Se traza otra paralela, t, por P_2 a la diagonal BD. Sea $\mathbf{P_3}$ el punto de corte.
Se traza otra paralela, t, por P_3 a la diagonal BD. Sea $\mathbf{P_4}$ el punto de corte.

¿Cuál es la relación entre $\mathbf{P_0}$ y $\mathbf{P_4}$?
Generalizar el resultado.

Propiedad del triángulo equilátero.-

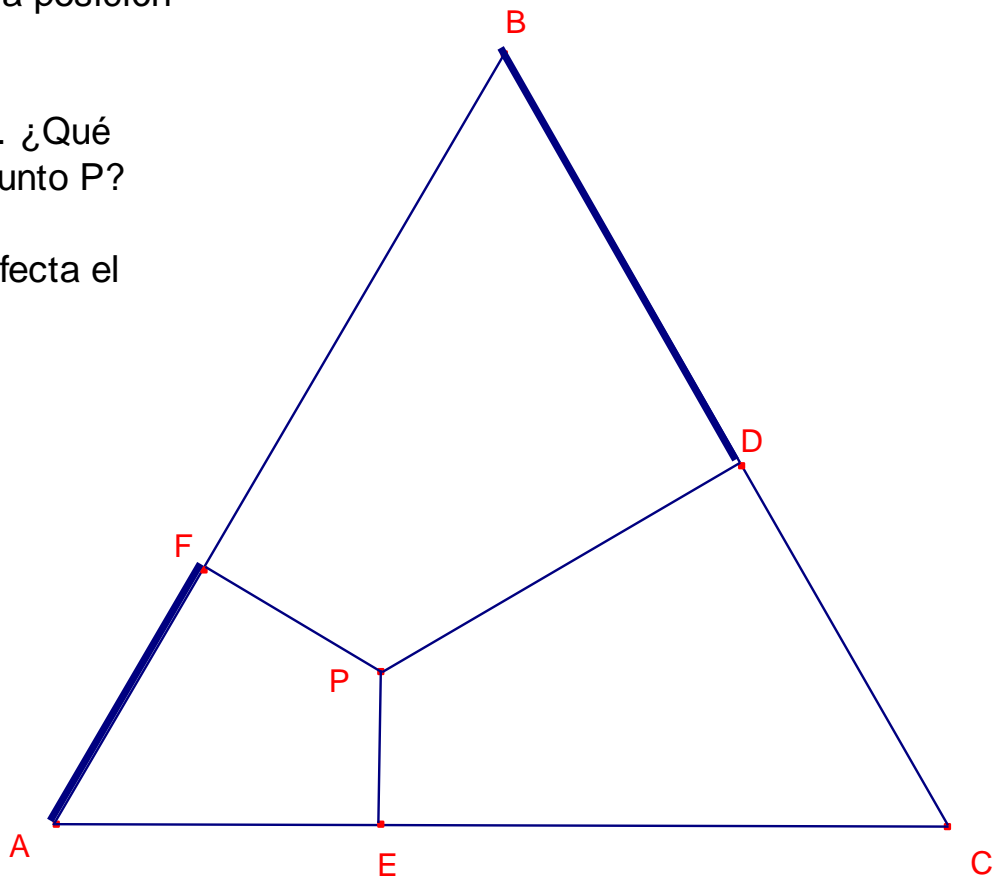

Consideremos un punto P en el interior de un triángulo equilátero y tracemos las perpendiculares desde P a los lados del triángulo.

Calcular la suma de las distancias de P a los lados del triángulo. ¿Qué ocurre con esta suma al variar la posición del punto P?

Calcular la suma de las distancias AF+BD+CE. ¿Qué ocurre con esta suma al variar la posición del punto P?

Si cambiamos el tamaño del triángulo ¿cómo afecta el cambio a las sumas anteriores?

Los Postes.-

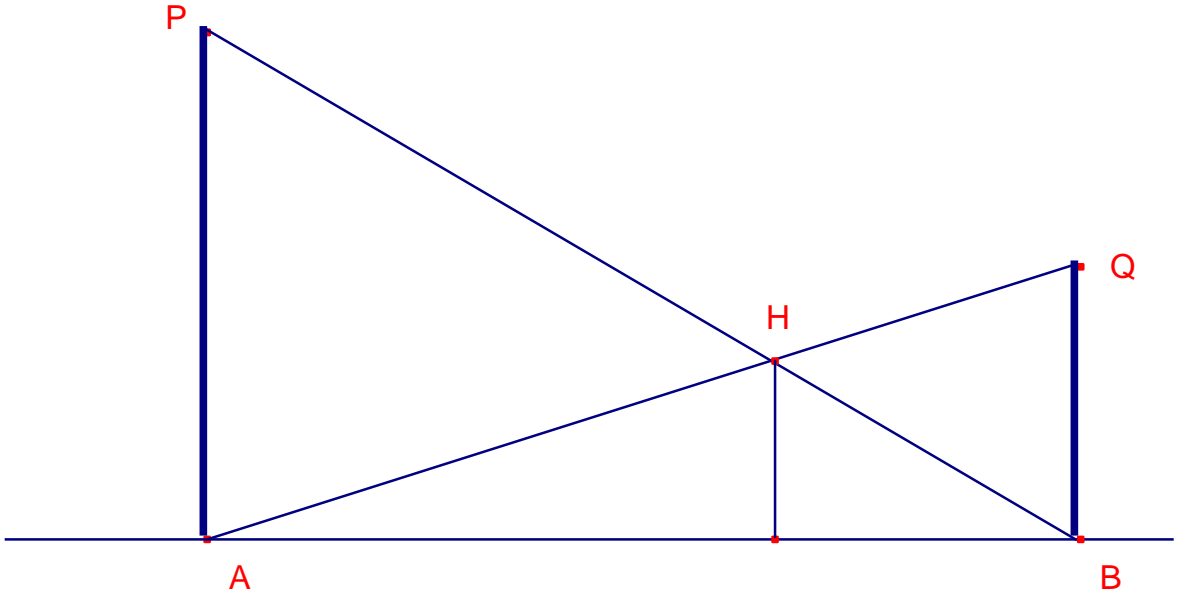

Dados dos postes verticales, se unen mediante un cable el extremo de cada uno de ellos con la base del otro. Hallar la distancia al suelo del punto de intersección de los cables.

¿Qué ocurre si los cables se alejan o se aproximan entre sí?

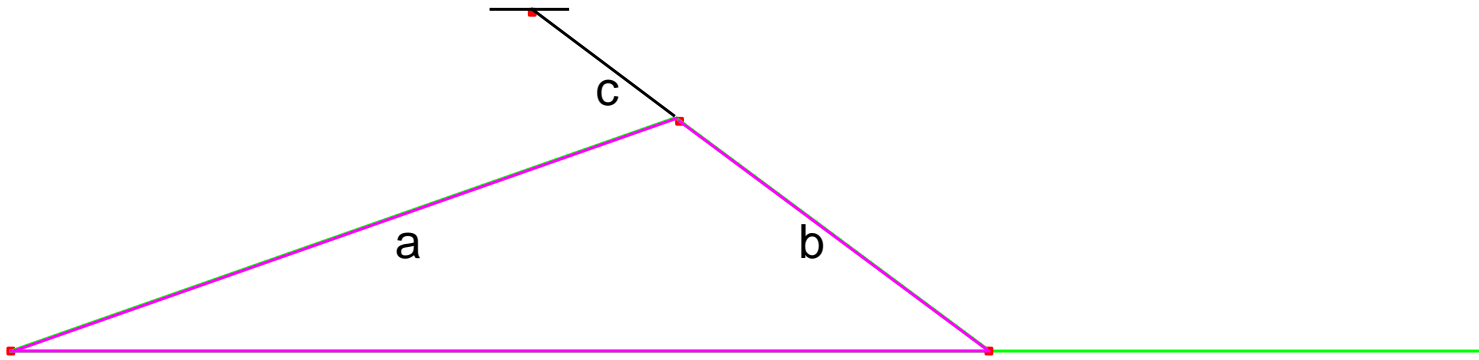

EL GATO

Calcular a, b, c para que el gato funcione correctamente

Aguja de coser

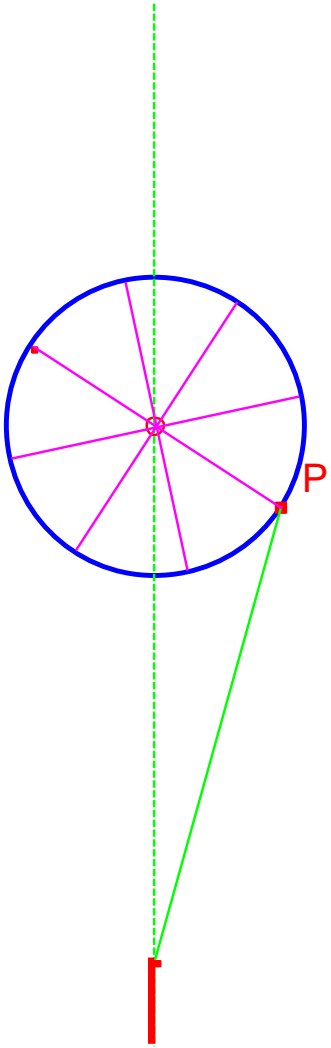

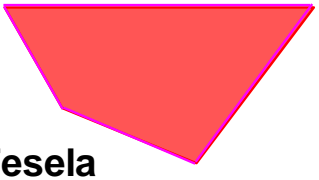

Al girar P la aguja se mueve verticalmente.

Tesela
(cuadrilátero)

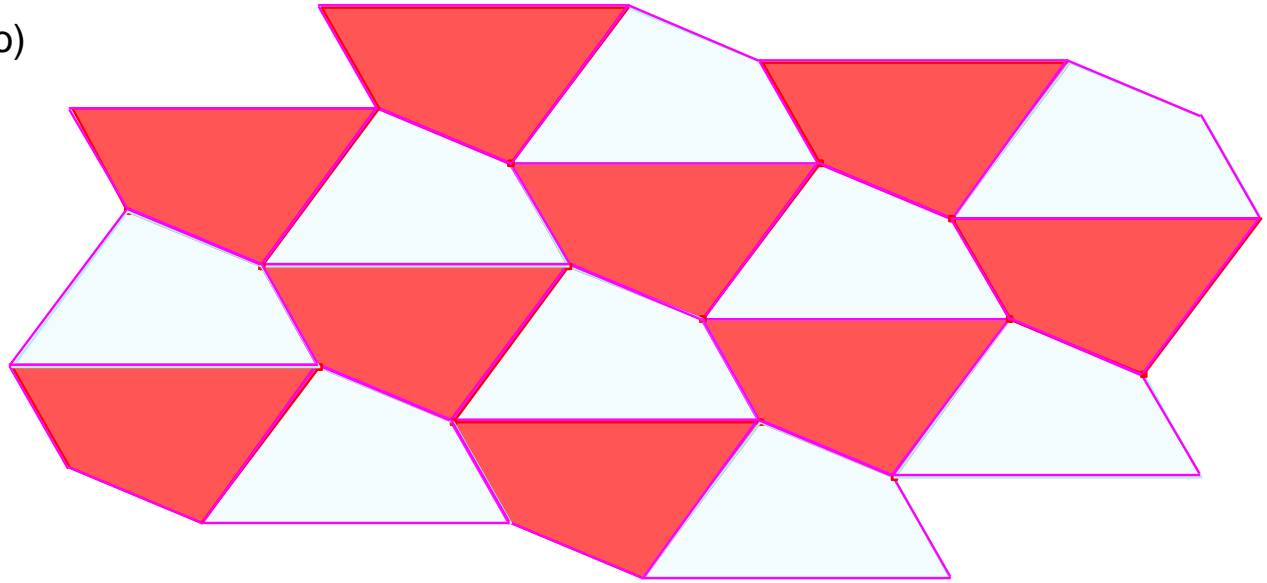

MOSAICO

Construir con un único tipo de tesela, y dos colores, el siguiente mosaico.

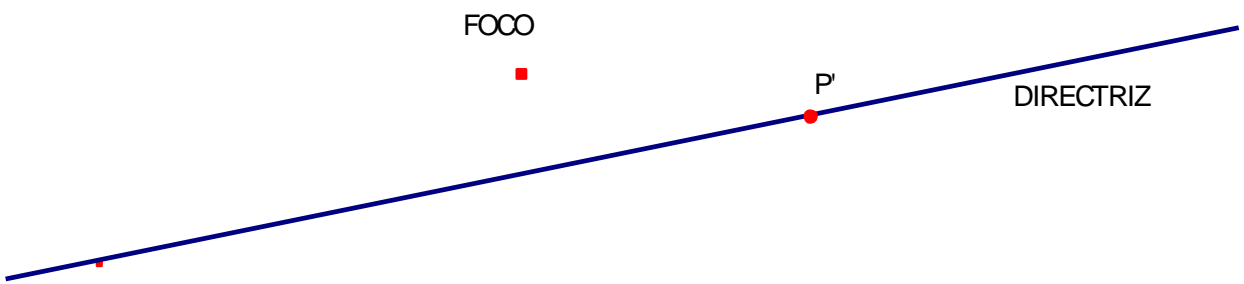

PARÁBOLA:

Conocidos el Foco y la Directriz construir la parábola correspondiente

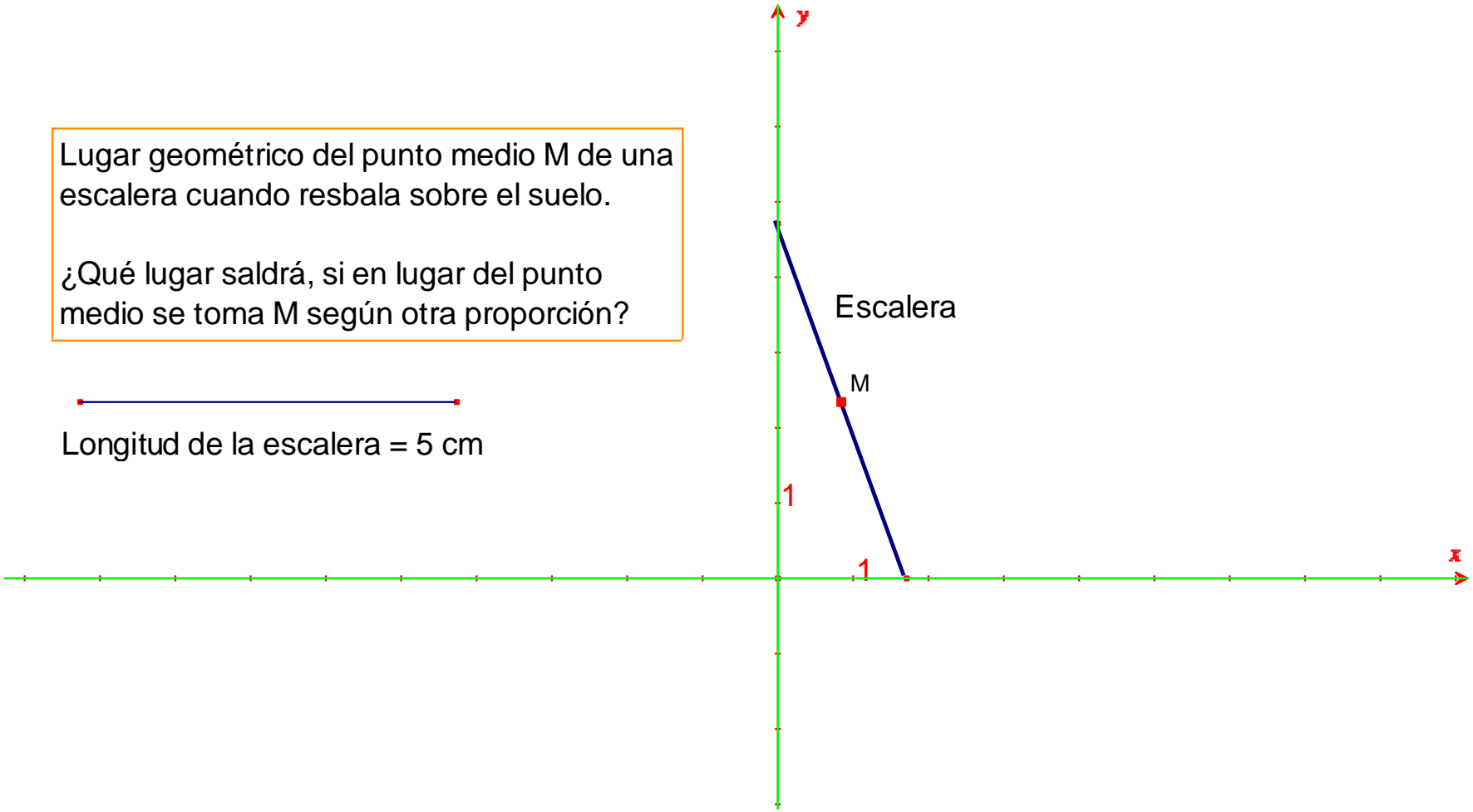

Lugar geométrico del punto medio M de una escalera cuando resbala sobre el suelo.

¿Qué lugar saldrá, si en lugar del punto medio se toma M según otra proporción?

Longitud de la escalera = 5 cm

UNA SESIÓN DE CABRI